AULA N.º 7	DISCIPLINA Matemática
ANO(s) 1.º e 2.º	
ÁREA(S) DE CONHECIMENTO APRENDIZAGENS ESSENCIAIS/PERFIL DOS ALUNOS	**Geometria e Medida** • Identificar e comparar sólidos geométricos, reconhecendo semelhanças e diferenças. • Exprimir, oralmente e por escrito, ideias matemáticas, explicar raciocínios, procedimentos e conclusões.

"Pirâmides e Prismas"

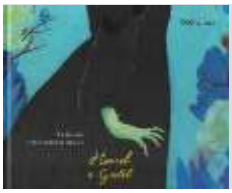

Hansel e Gretel

1.º e 2.º anos

1.

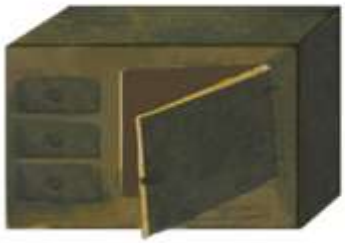

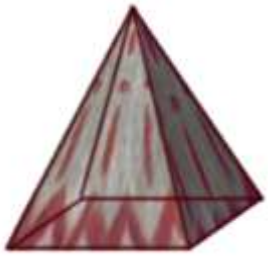

Observa o fogão e uma estátua da casa da bruxa.

1.1. Pinta de verde a base dos poliedros e das respetivas planificações.
Pinta de laranja as restantes faces (laterais).

Poliedros	Planificação
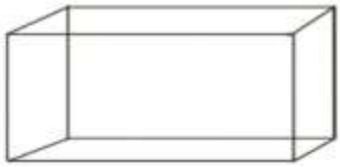	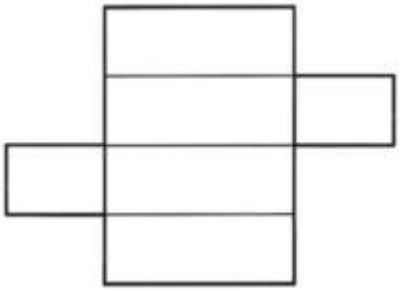

Documento produzido pela equipa do Colégio Corte Real, a partir da exploração da obra "Hansel e Gretel"[1].
[1]Meroto, T. (2014). *Hansel e Gretel*. OQO

Poliedros	Planificação
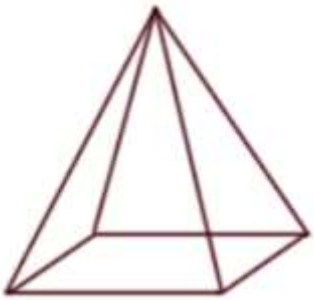	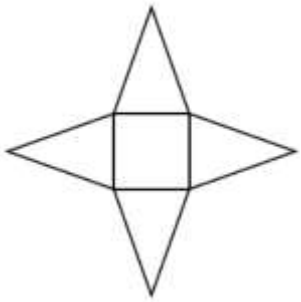

1.2. Liga cada poliedro à figura geométrica representada por cada uma das suas faces laterais.

Poliedros		Figuras geométrica das faces
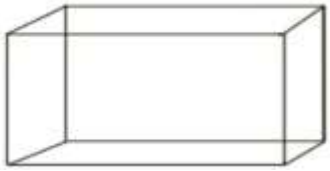	•	• 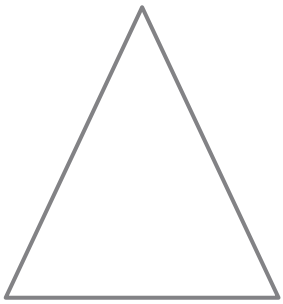
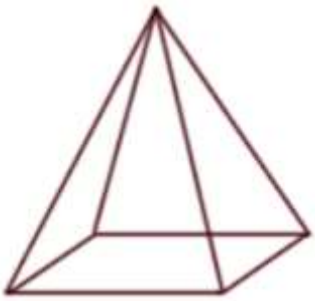	•	• 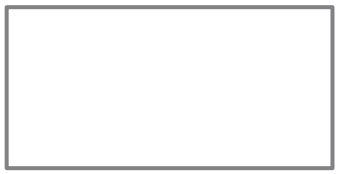

Documento produzido pela equipa do Colégio Corte Real, a partir da exploração da obra "Hansel e Gretel"[1].
[1]Meroto, T. (2014). *Hansel e Gretel*. OQO

1.º e 2.º anos

- A **pirâmide** é um poliedro que só tem 1 base. Todas as faces laterais são triangulares e encontram-se num vértice oposto à base.

- O **prisma** é um poliedro que tem duas bases iguais e paralelas. As faces laterais são paralelogramos.

2. **Observa os sólidos com poções que estavam na casa da bruxa.**

2.1.

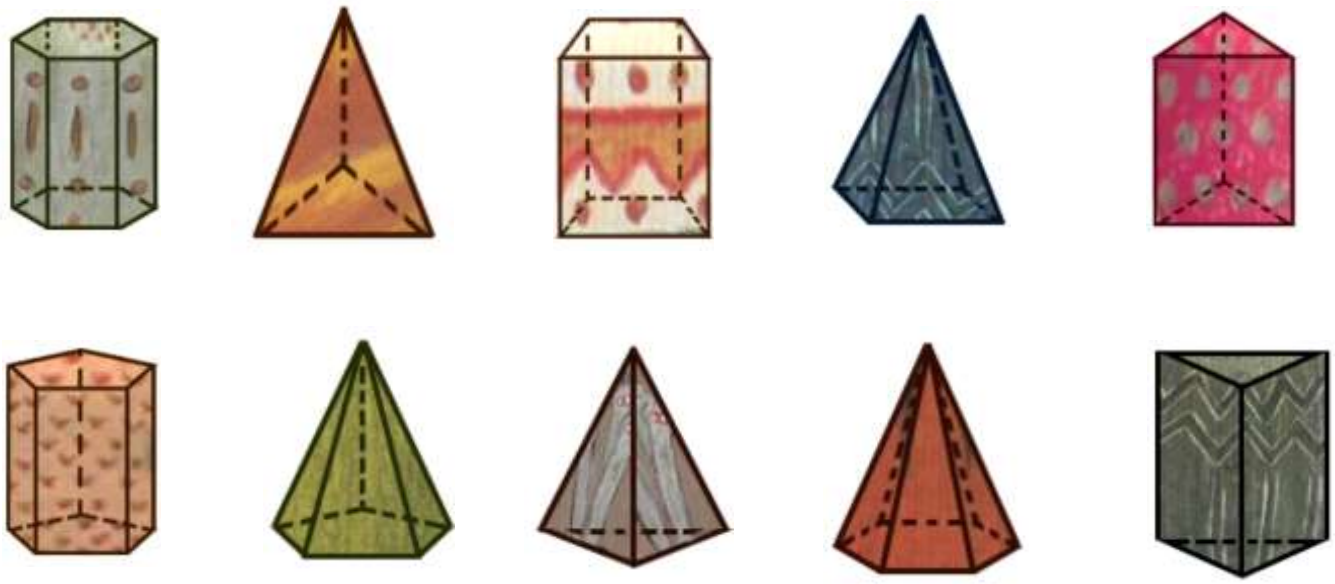

Documento produzido pela equipa do Colégio Corte Real, a partir da exploração da obra "Hansel e Gretel"[1].

Forma dois conjuntos: um com pirâmides e um com prismas.

[1]Meroto, T. (2014). *Hansel e Gretel*. OQO

1.º e 2.º anos

3. Repara nas seguintes pirâmides e prismas e preenche a tabela.

Sólidos	N.º de faces	N.º de arestas	N.º de vértices
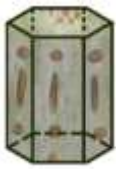			
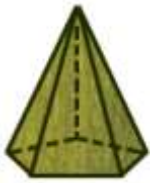			
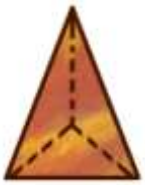			
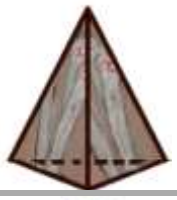			
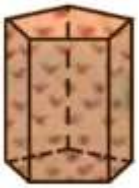			
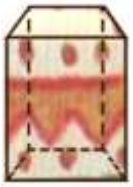			
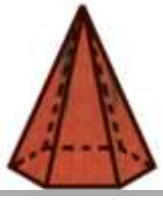			
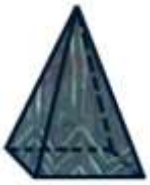			

Documento produzido pela equipa do Colégio Corte Real, a partir da exploração da obra "Hansel e Gretel"[1].
[1]Meroto, T. (2014). *Hansel e Gretel*. OQO

1.º e 2.º anos

Cada pirâmide e cada prisma tem um nome, de acordo com a forma da sua base.
Assim, podem existir pirâmides e prismas **triangulares**, **quadrangulares**, **pentagonais**, **hexagonais**, etc.

4. **Liga as pirâmides ao seu nome, considerando as suas bases.**

Pirâmides			Nome da Pirâmide
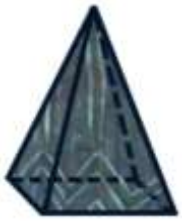	•	•	Pirâmide pentagonal
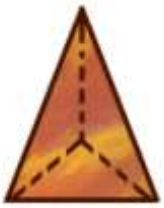	•	•	Pirâmide quadrangular
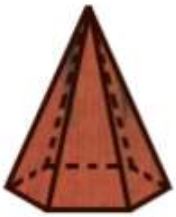	•	•	Pirâmide triangular
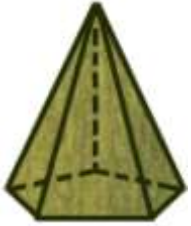	•	•	Pirâmide hexagonal

Documento produzido pela equipa do Colégio Corte Real, a partir da exploração da obra "Hansel e Gretel"[1].
[1]Meroto, T. (2014). *Hansel e Gretel*. OQO

1.º e 2.º anos

5. Liga os prismas ao seu nome, considerando as suas bases.

Prismas		Nome do Prisma
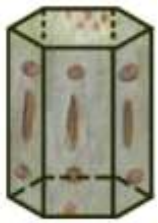	• •	Prisma pentagonal
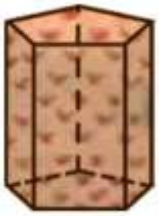	• •	Prisma quadrangular
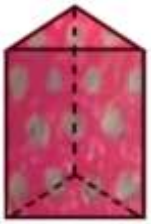	• •	Prisma triangular
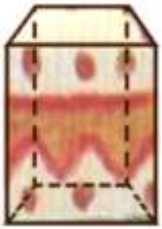	• •	Prisma hexagonal

Colégio Corte Real

Documento produzido pela equipa do Colégio Corte Real, a partir da exploração da obra "Hansel e Gretel"[1].

[1]Meroto, T. (2014). *Hansel e Gretel*. OQO